コンパスと定規の練習

月　　日

コンパスで、下の図形を描きなさい。

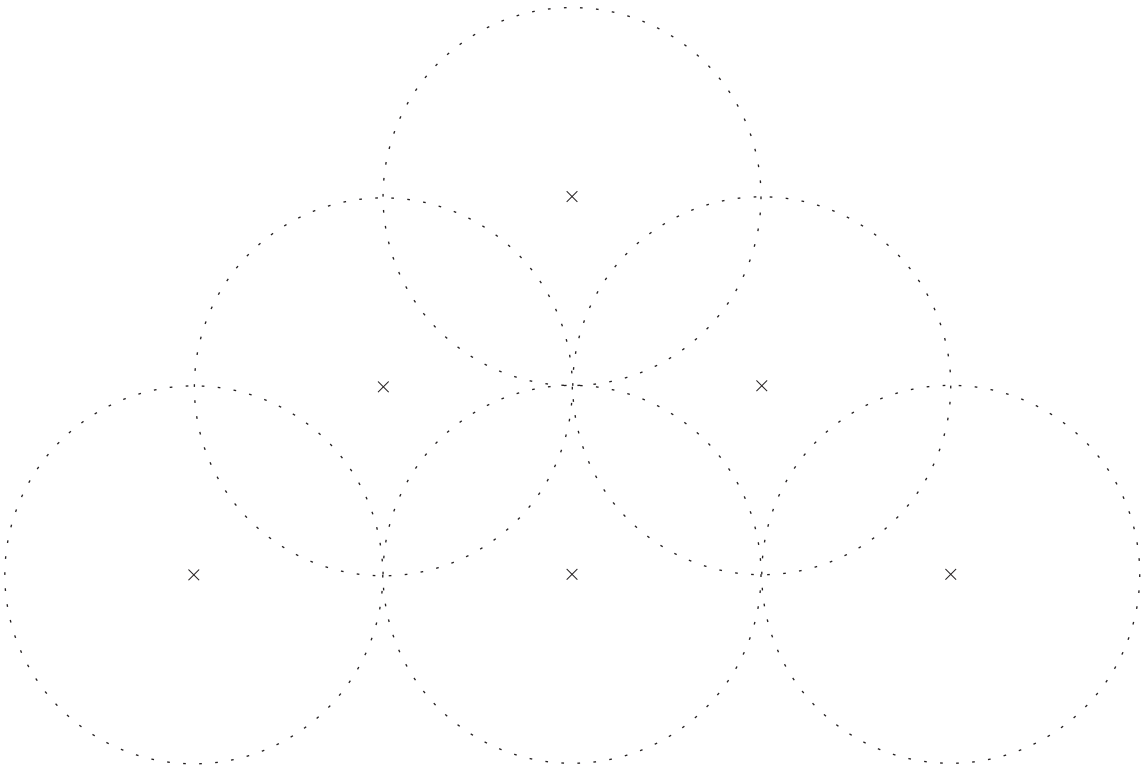

正方形を描きなさい。

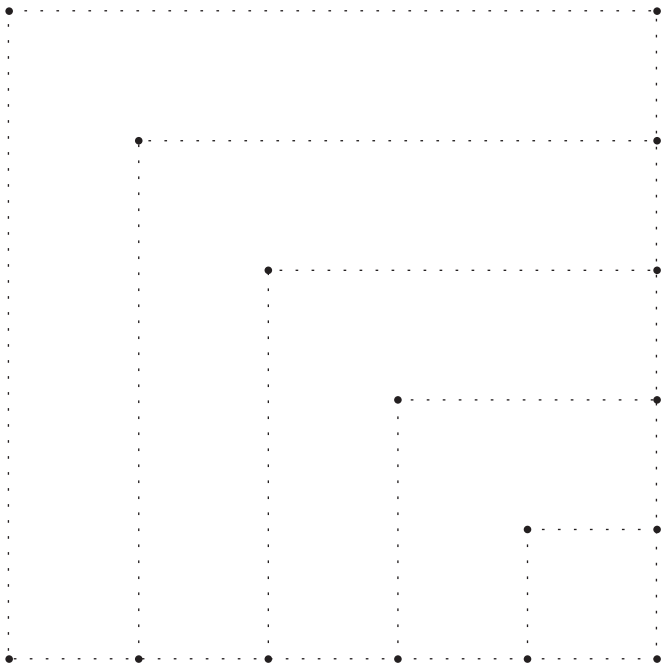

コンパスと定規の練習

月　　日

コンパスで、下の図形を描きなさい。

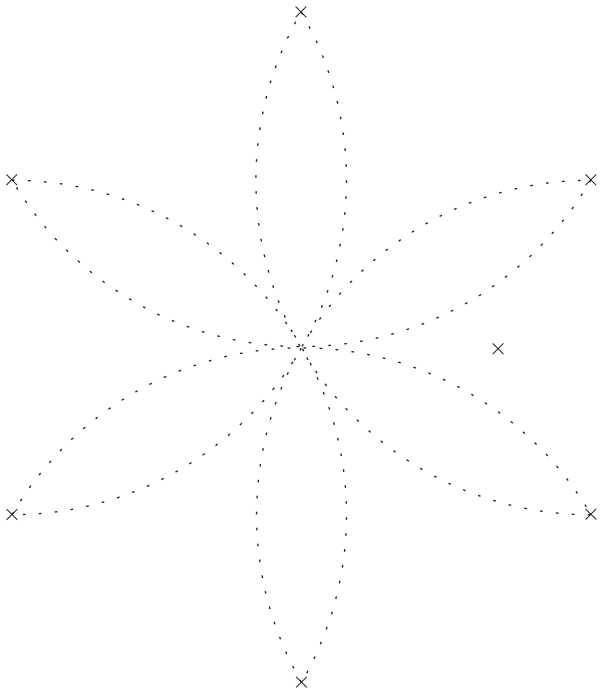

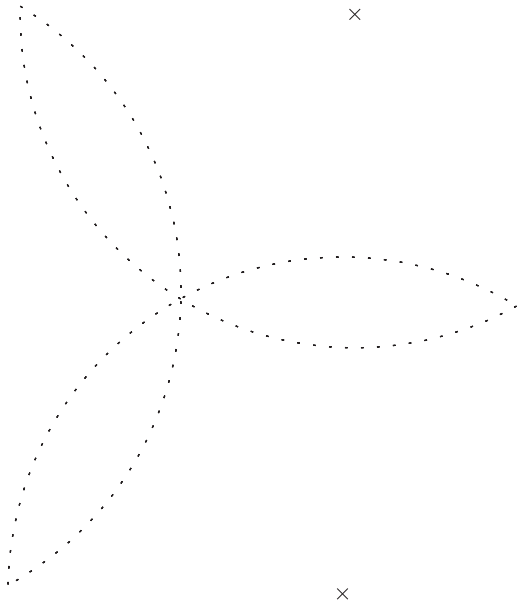

正六角形を描きなさい。

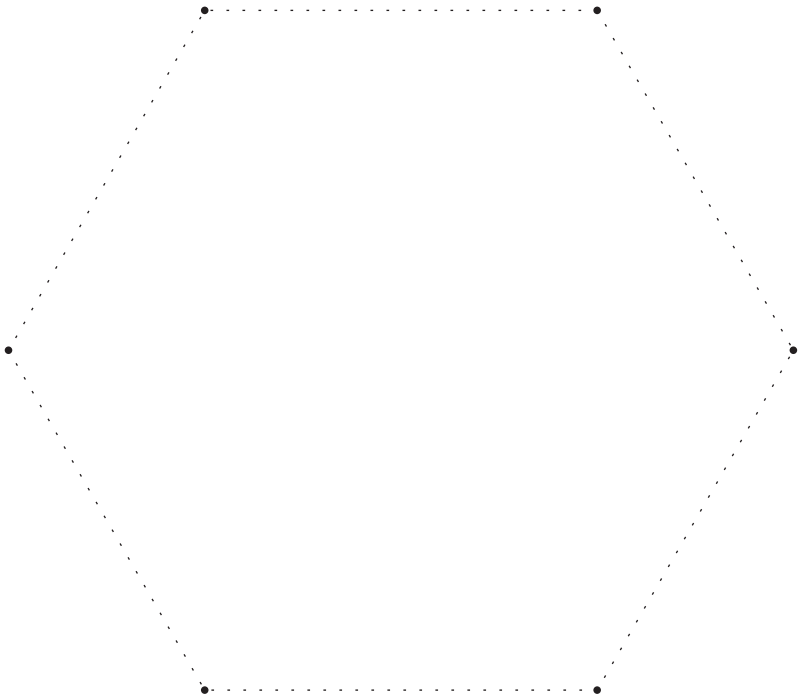

定規とコンパスの練習

月　　日

正三角形を描きなさい。

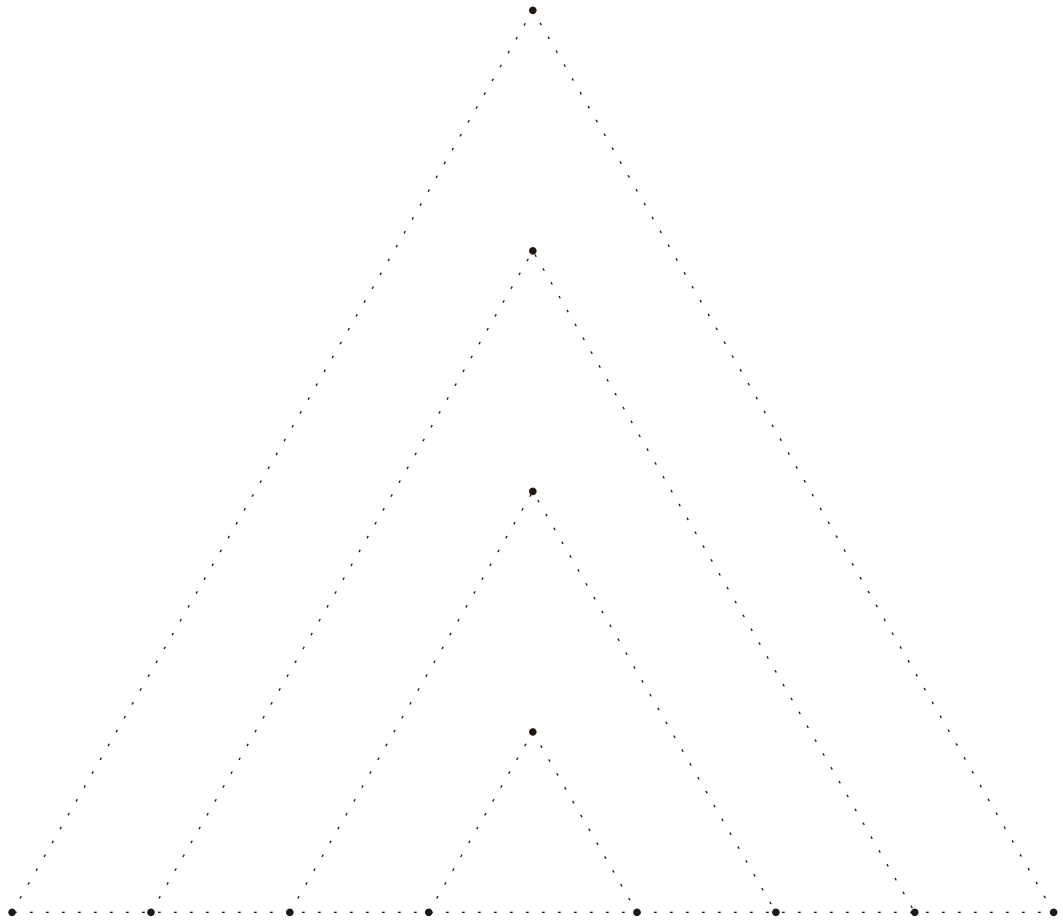

コンパスで、下の図形を描きなさい。

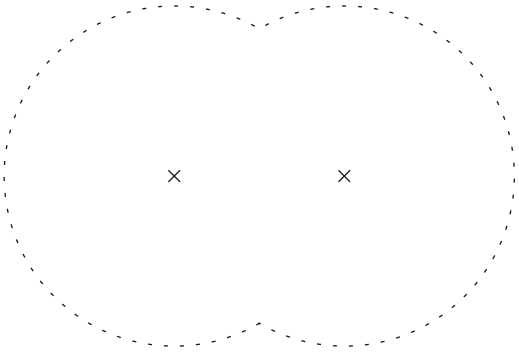

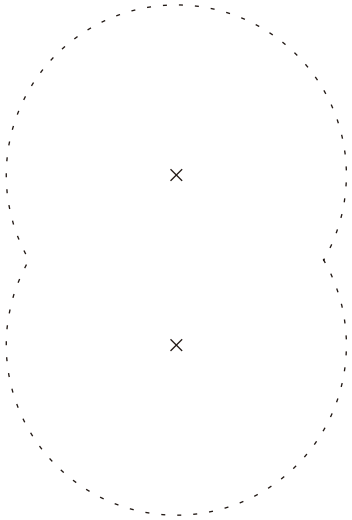

定規の練習

月　　日

定規を使って同じ数字を線で結びなさい。

1　2　3　4　5　6　7　8

1　2　4　3　5　6　8　7

2　1　4　3　6　5　8　7